Nombre:

08 de Julio 2020

Región Costa

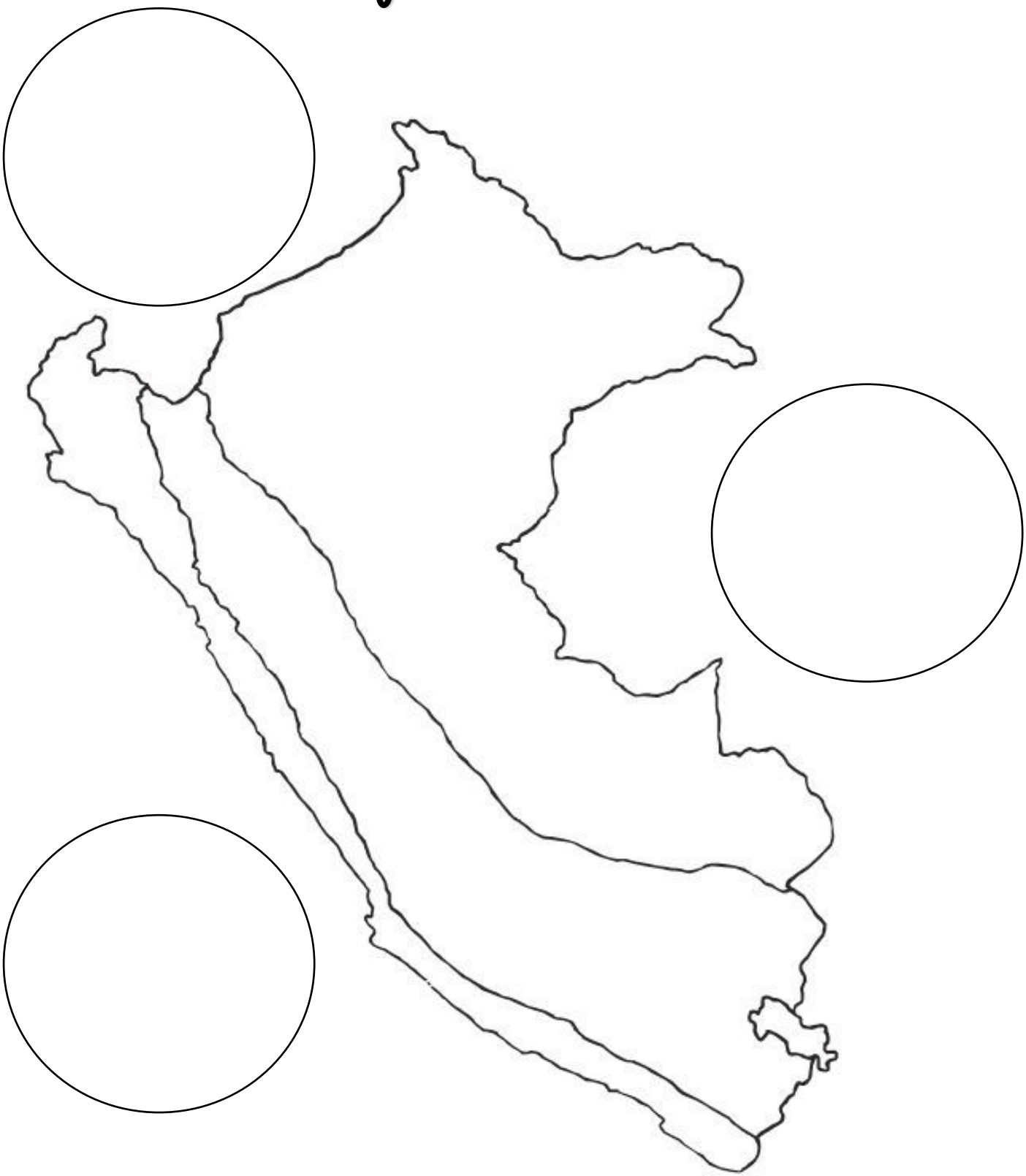

Pinta arroz de amarillo y pégalo en la región costa. En los círculos dibuja tres cosas características de esa región.

08 de Julio 2020

Nombre:

AHORA DESCOMPONEMOS EL 10

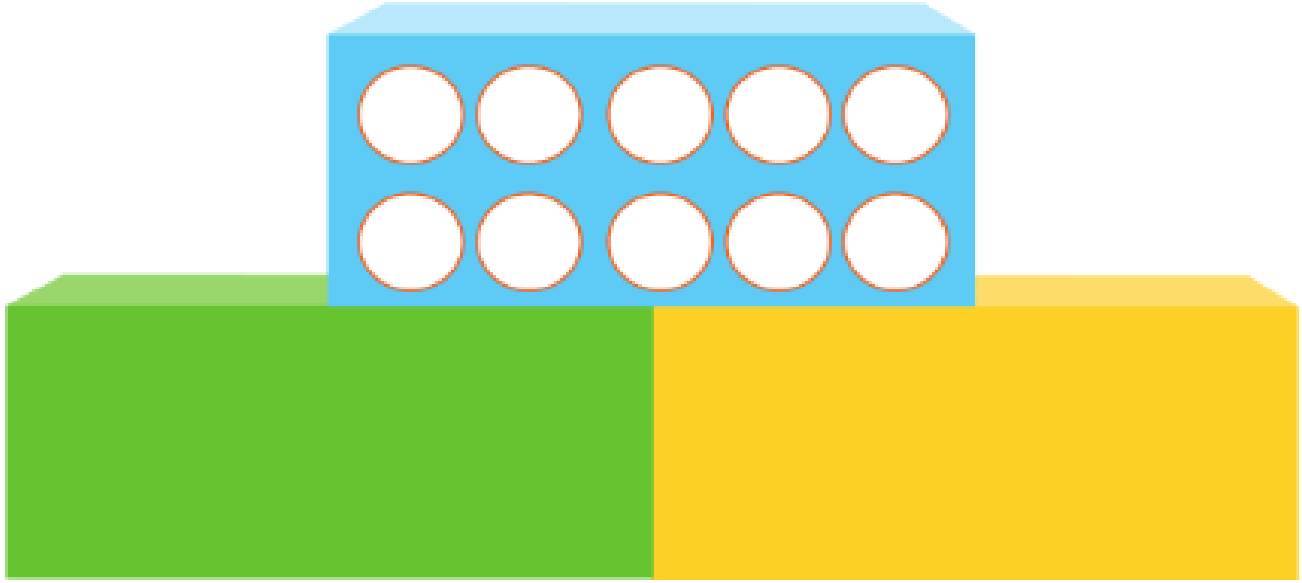

	+		=	10

Embolilla 10 bolitas de crepe. Y practica repartiéndolas entre los bloques amarillo y verde. Pégalos y escribe las cantidades en los recuadros.

08 de Julio 2020

Nombre:

CONOCEMOS LA DECENA

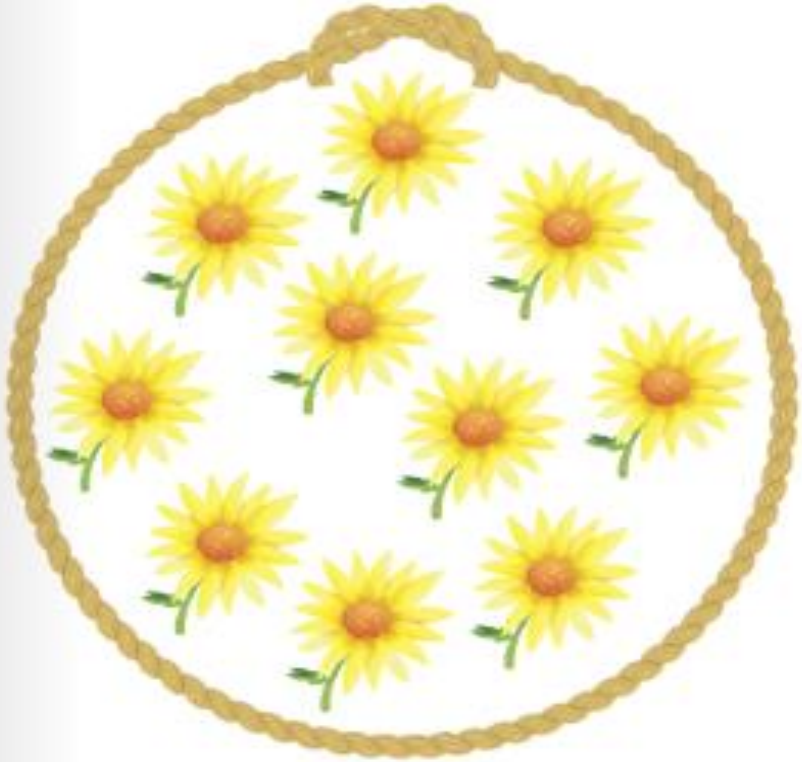

DECENA	UNIDAD

10 unidades = 1 decena

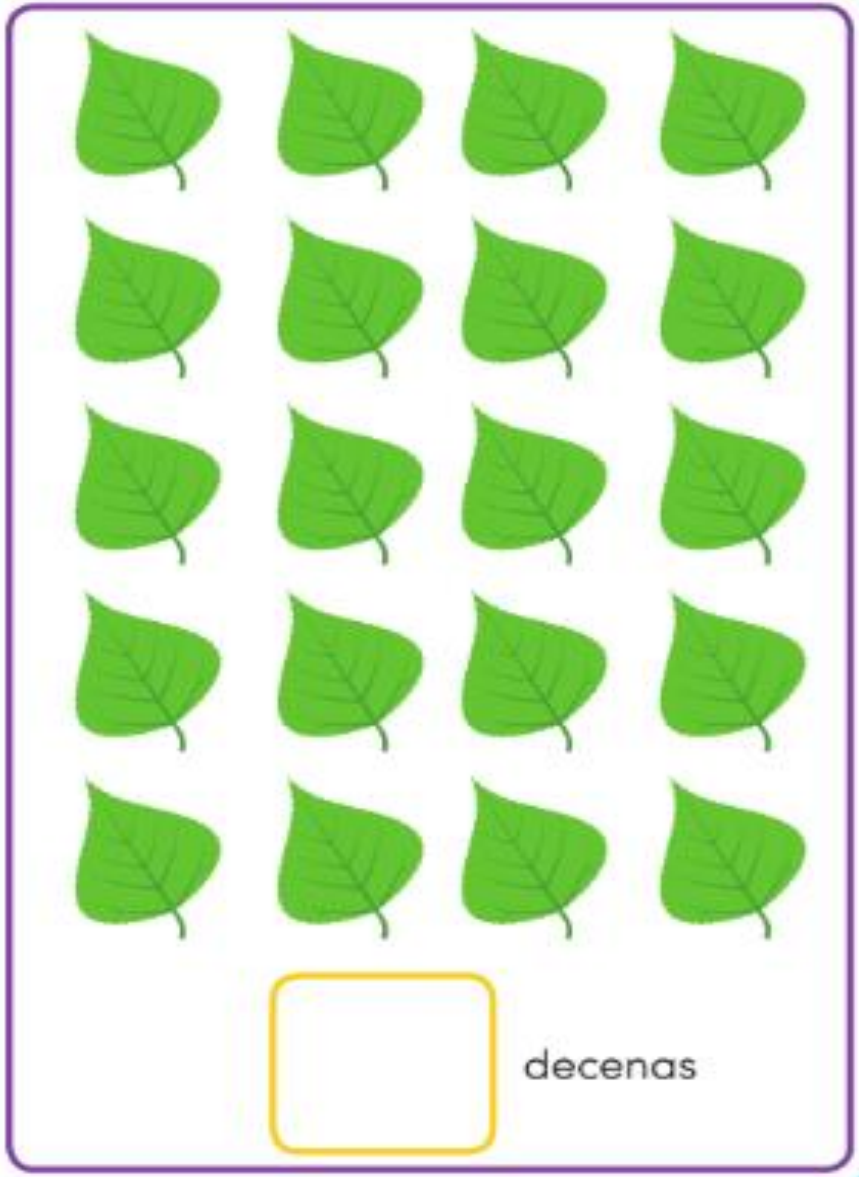

decenas

Cuenta cuantas flores hay dentro de la cuerda coloca en los recuadros cuantas decenas y unidades hay. Cuenta cuantas hojas hay y agrupalas de 10 en 10, escribe cuantas decenas

08 de Julio 2020

Nombre:

REPARTIMOS HASTA EL 10

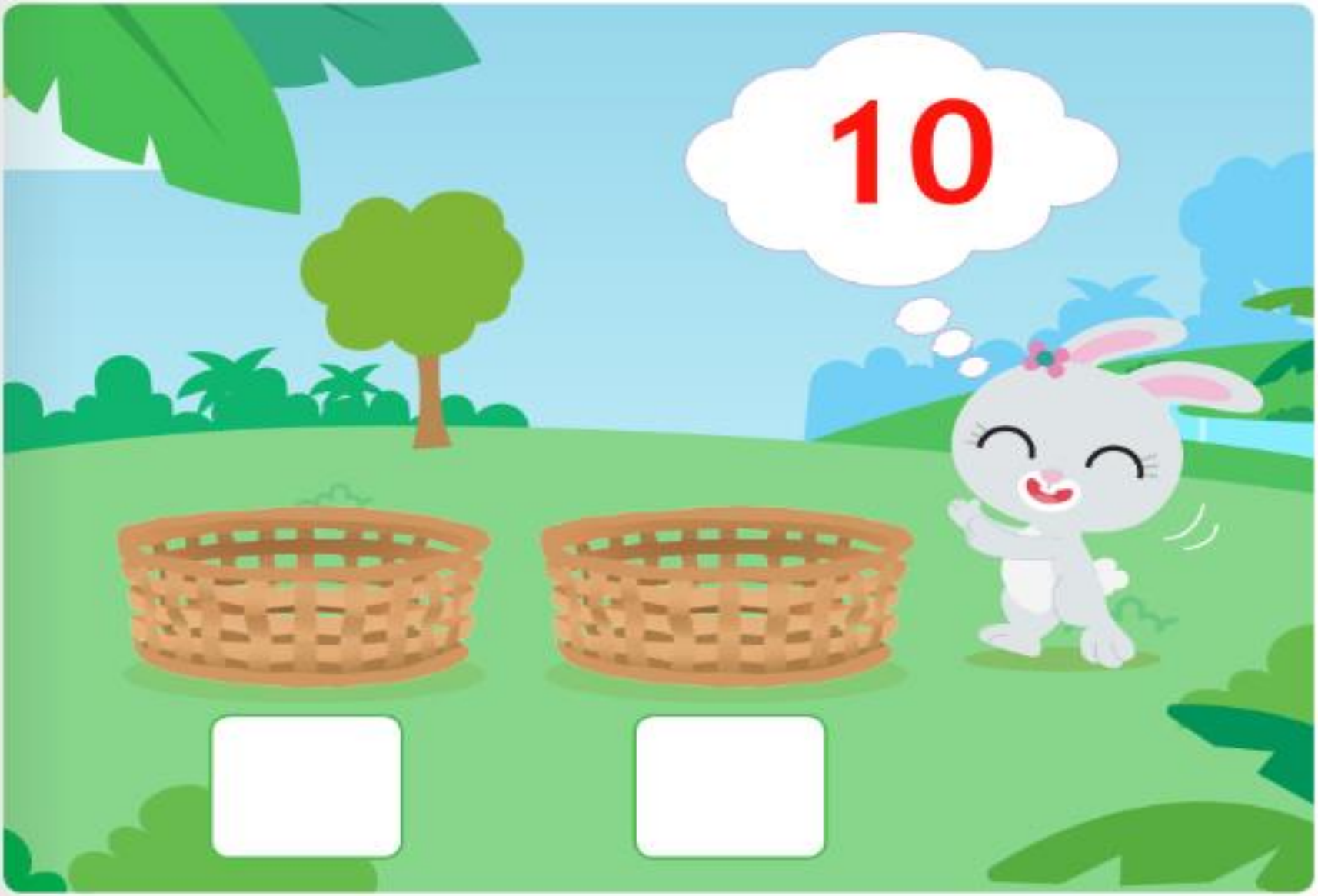

Moldea 10 manzanas de plastilina. Repártelas entre las dos canastas y escribe la cantidad en los cuadrados.

Nombre:

08 de Julio 2020

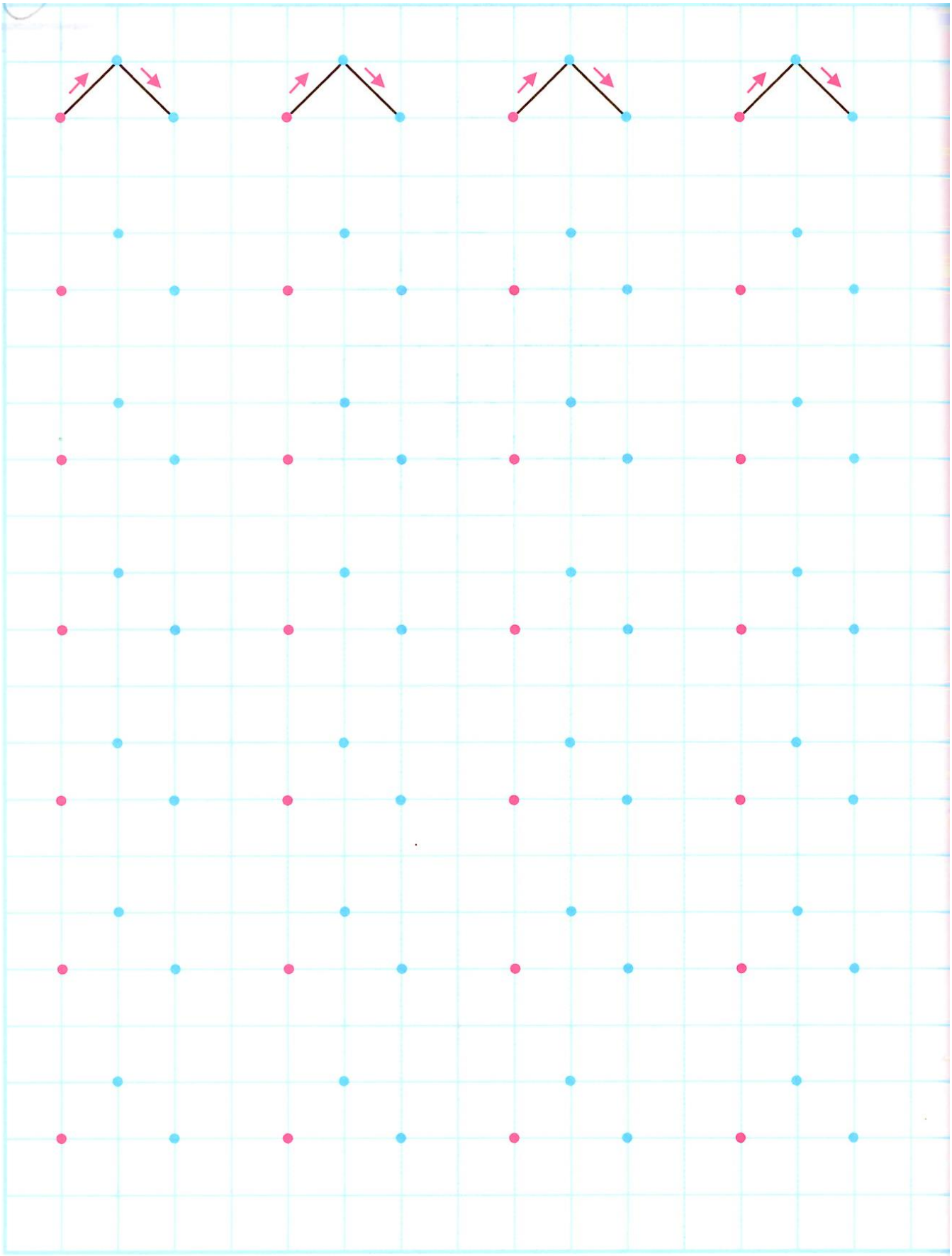

Realiza el trazo con lápiz.